思考力育成学材㉙

２２級

PYGMALION

ねじ

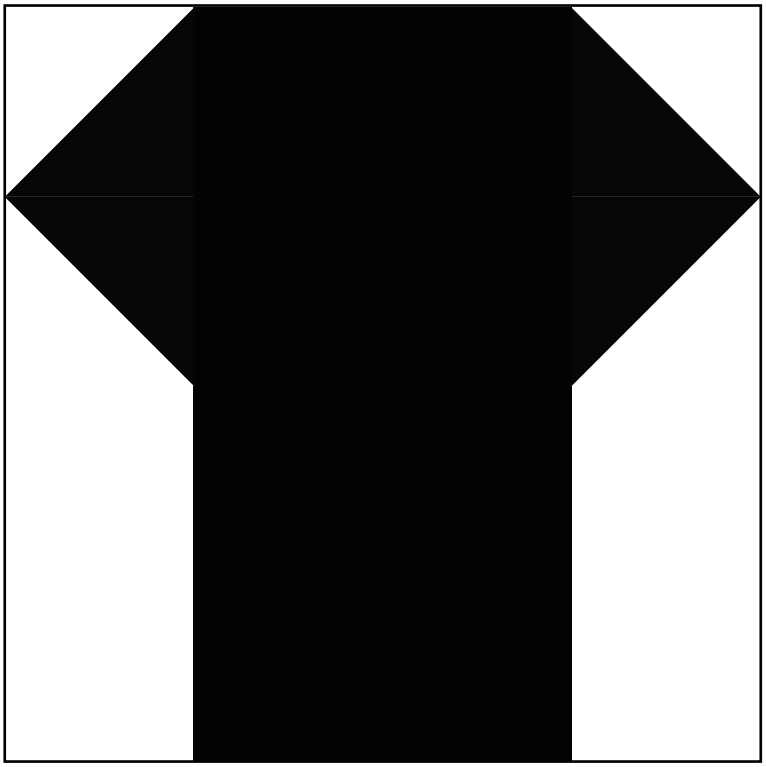

＜カモシカパズル＞

点描写

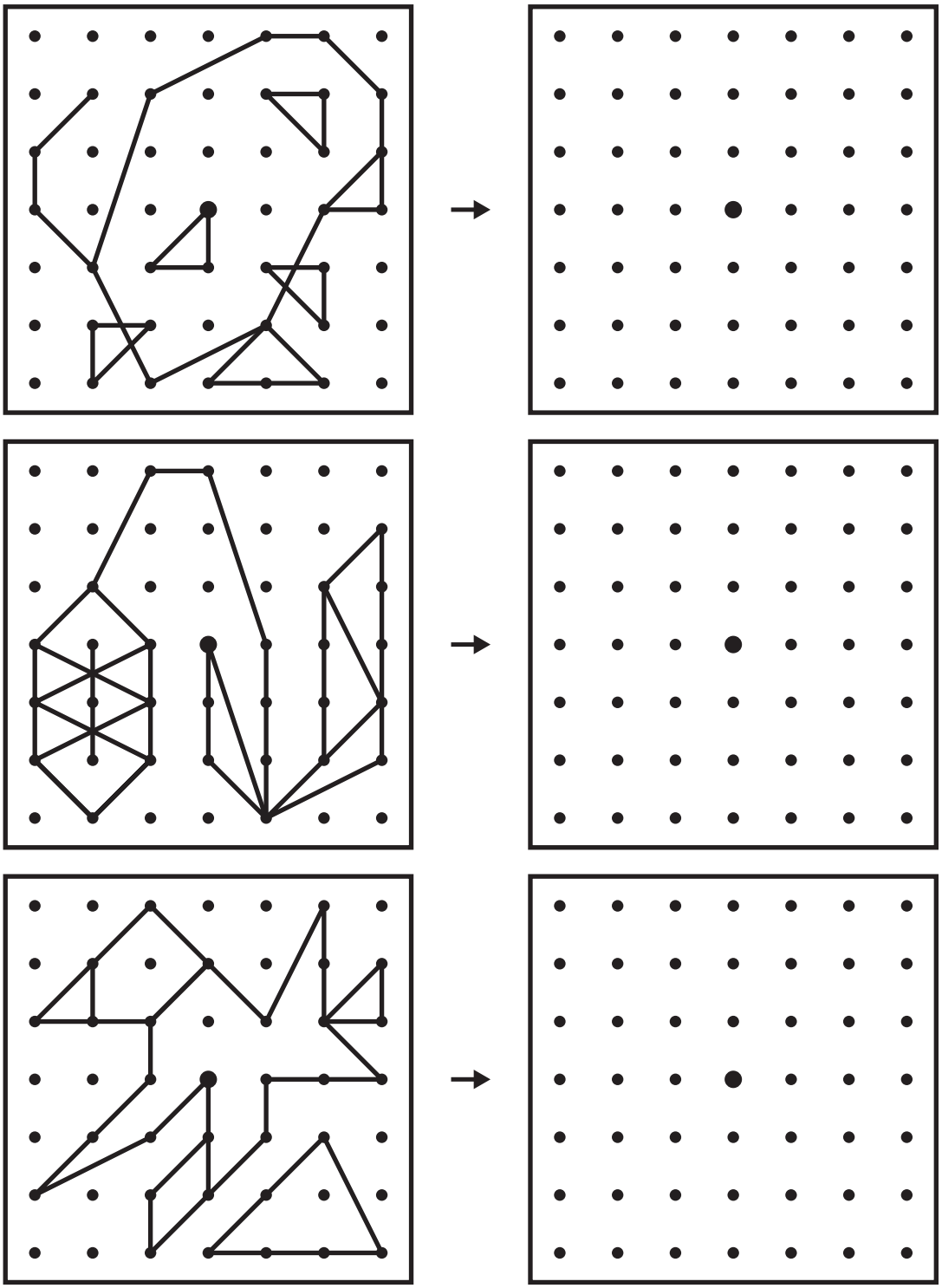

左のお手本通りに写してください。

3 方向知覚

左上の積み木の ①真上から見た図、②左側から見た図、
③真正面から見た図を描いてください。

(1)

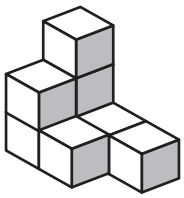

①

②

③

(2)

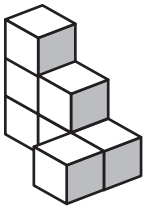

①

②

③

図形の分解

左端の形を点線のところで切ると、右側のどの形になりますか。
見つけて ○ をしてください。

(1)

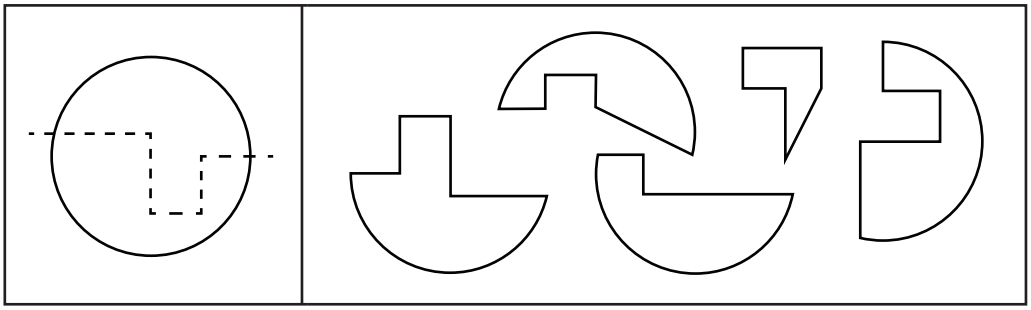

(2)

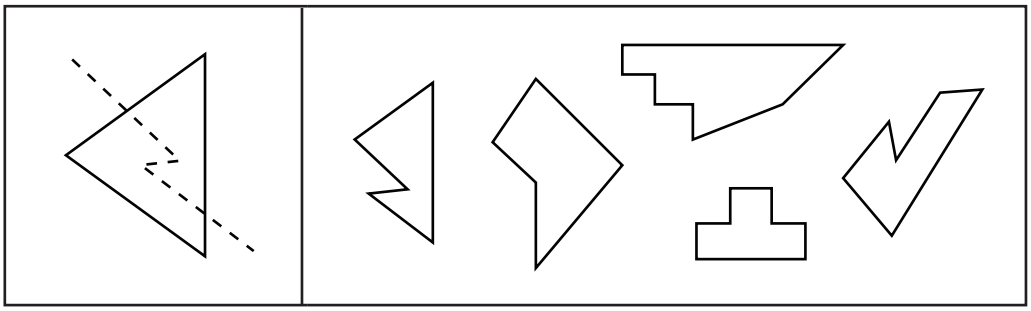

(3)

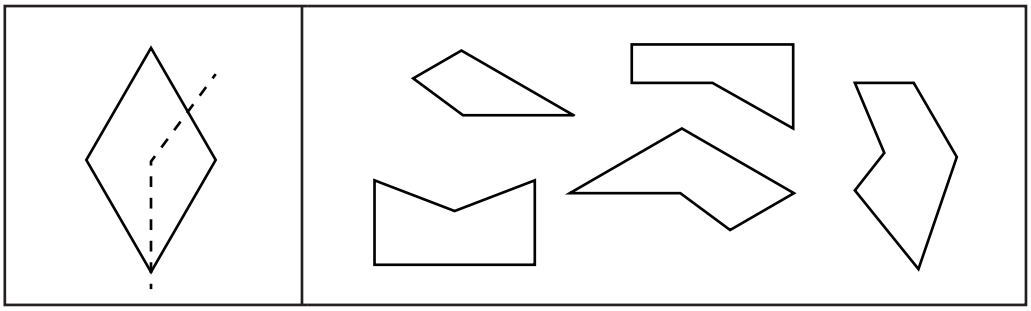

(4)

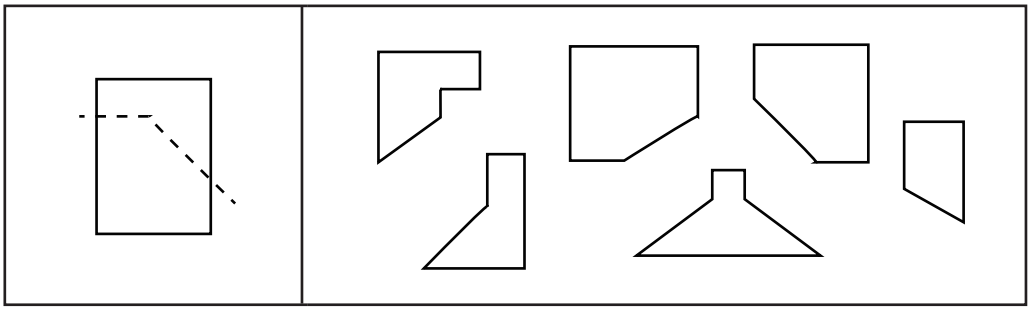