左の絵の数と　右の絵の数を　比べて、少ないほうの数が
多いほうの数と同じになるには、何個たりませんか。
足りない数を　右の箱の中に　○でかいてください。

(1)

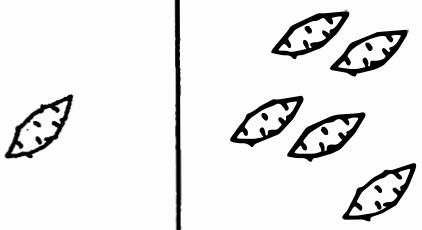

(2)

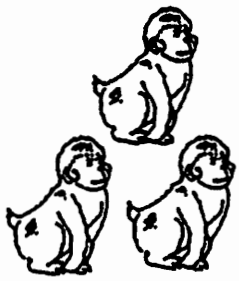

(3)

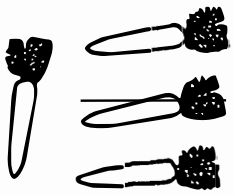

(4)

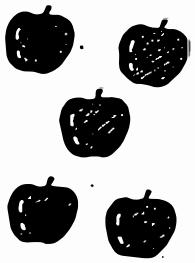

【数字と数】　左端の数字と同じ数の絵を、右の３つの絵の中から見つけて、○をつけましょう。

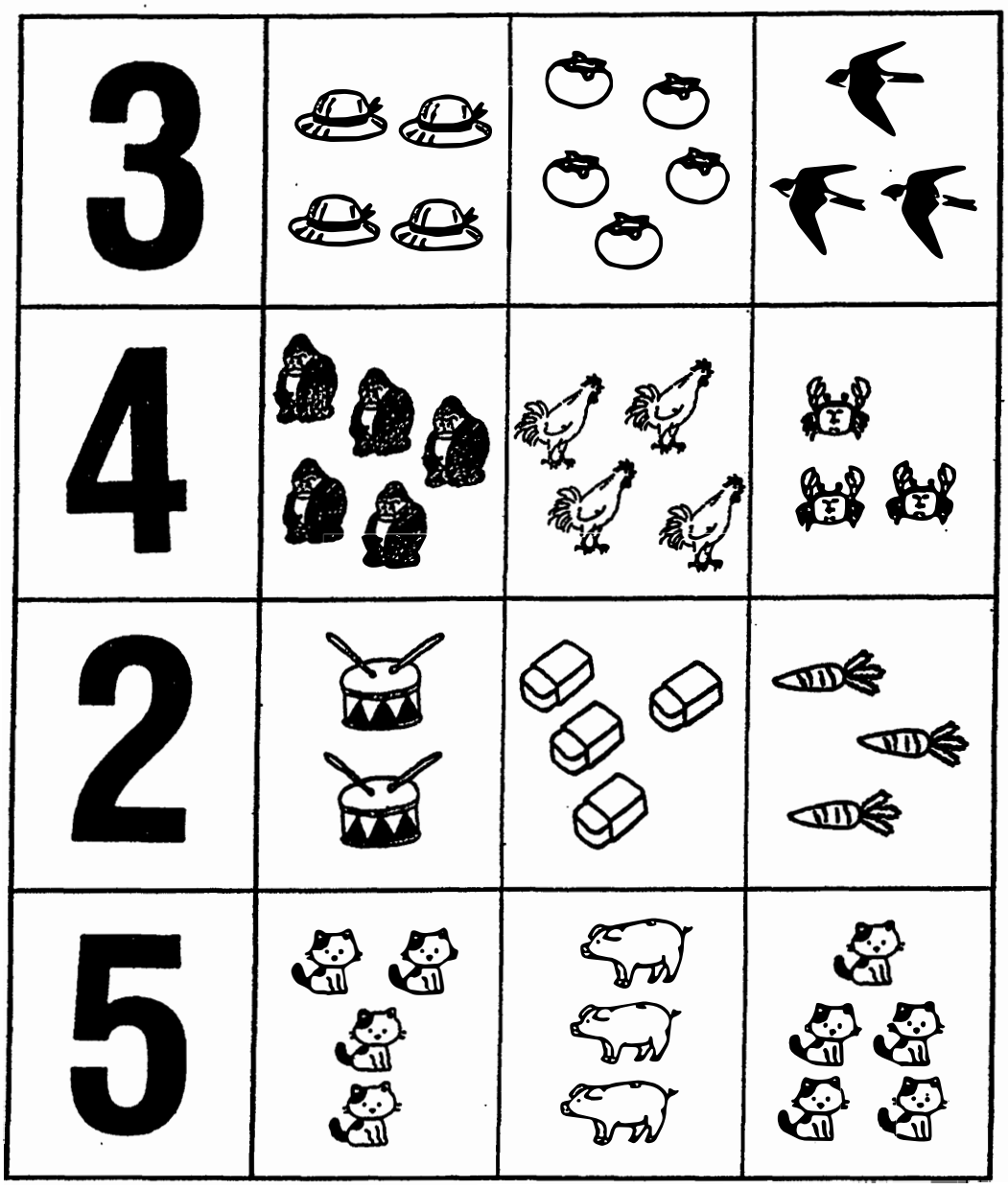