のこりはいくつですか

レッスン②

（　）の　なかに　しきとこたえを　かいてください。

（1）

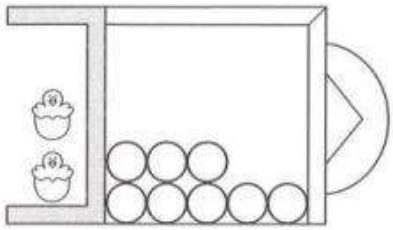

5こ　とると

（　　）

（2）

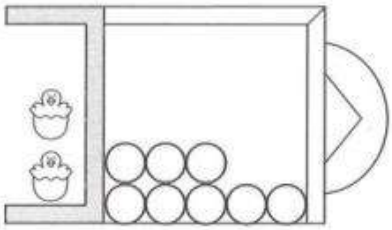

5こ　とると

（　　）

（3）

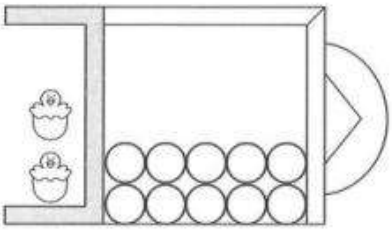

5こ　とると

（　　）

（4）

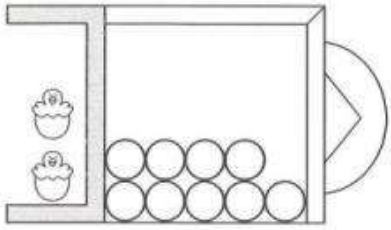

5こ　とると

（　　）

（5）

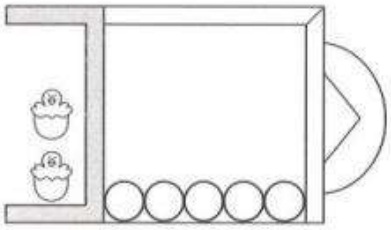

5こ　とると

（　　）

（6）

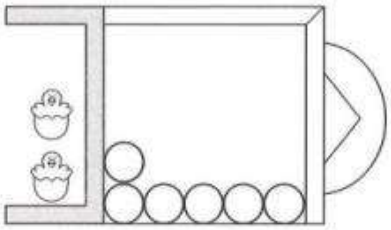

5こ　とると

（　　）

3方向知覚

レッスン②

左上の積み木の①真上から見た図、②真正面から見た図、③左側から見た図を描いてください。

(1)

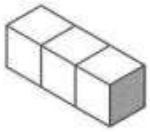

①

②

③

(2)

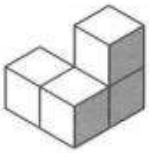

①

②

③

あるく（かげえ）<天地パズル>

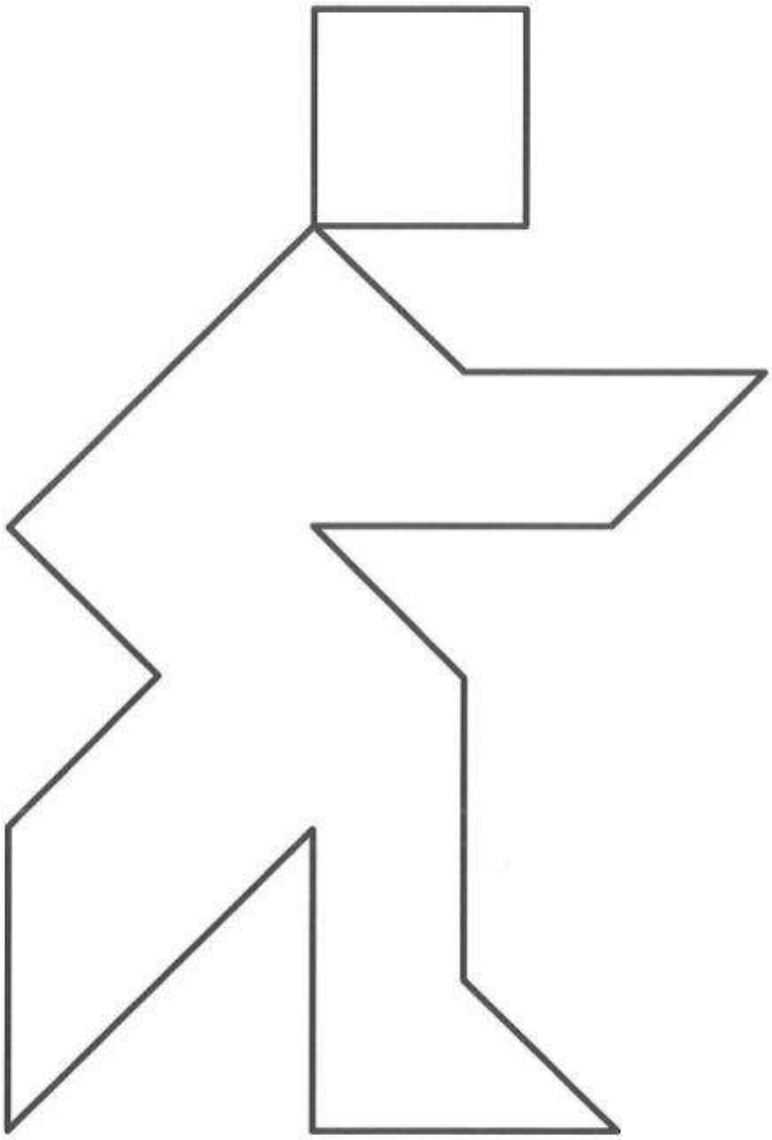

レッスン⑯

絵の合成

レッスン⑭

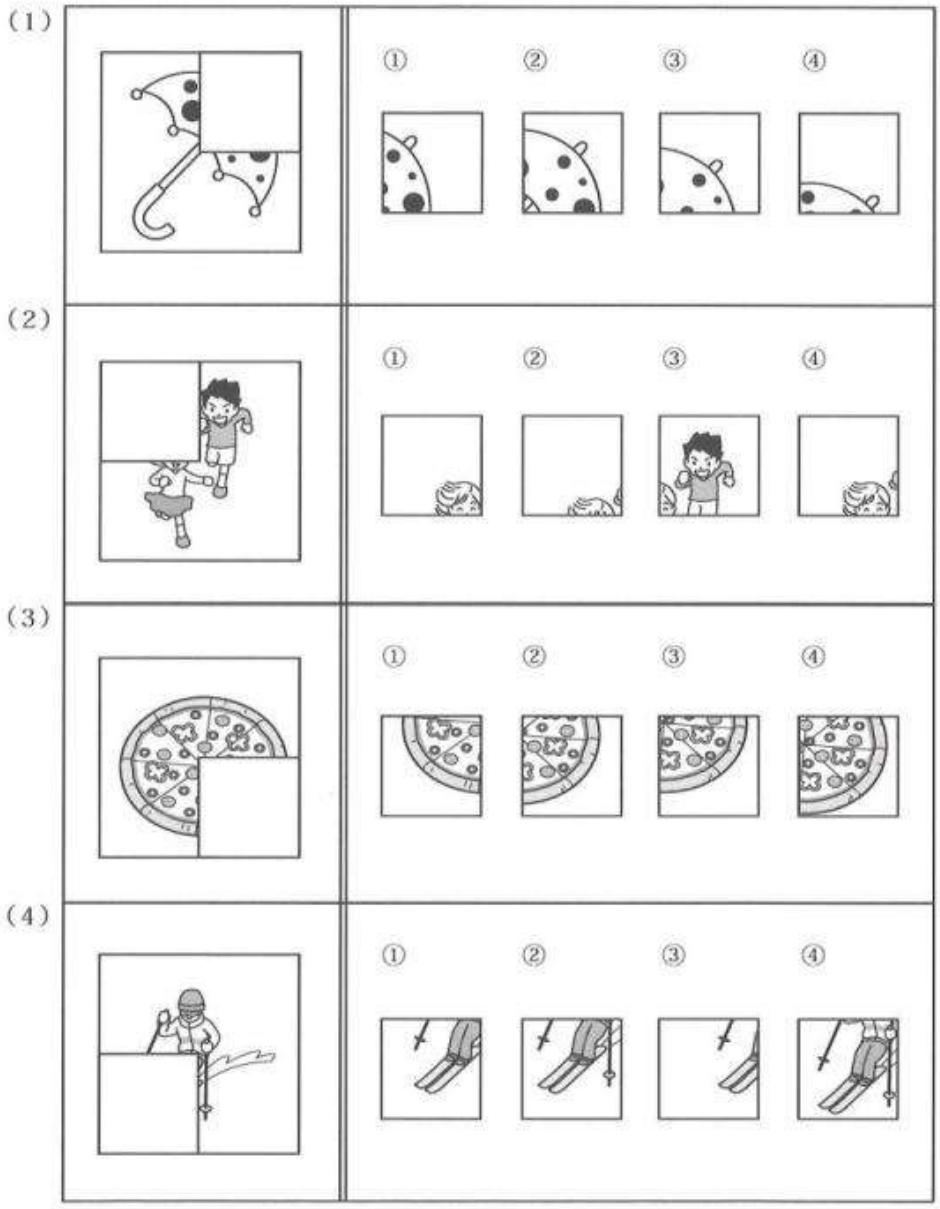

左端の　絵の　かけているところを　右からさがして　○をしてください。