折り紙／ぶた

【第Ⅱ－１－指先】

①

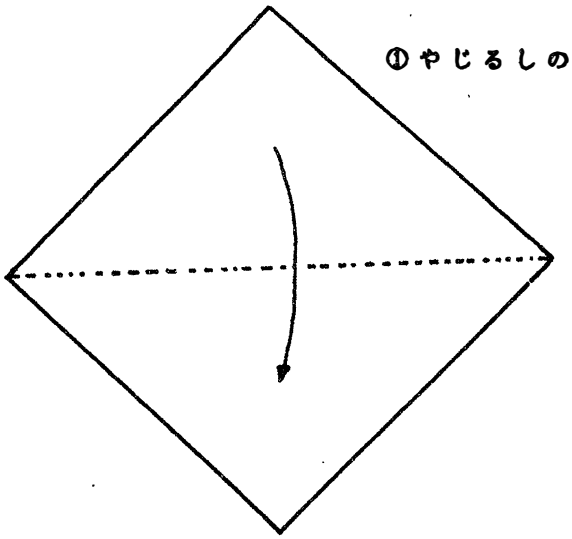

やじるしのほうへ二つにおる

②

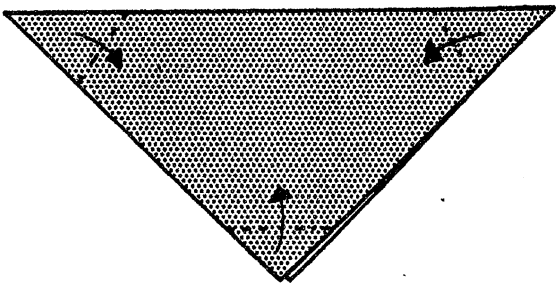

せんにそってやじるしのほうへおる

③

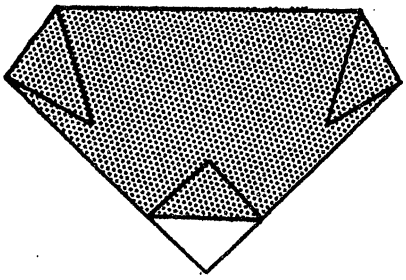

②をおったところ

④

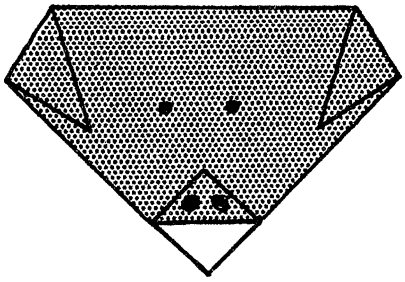

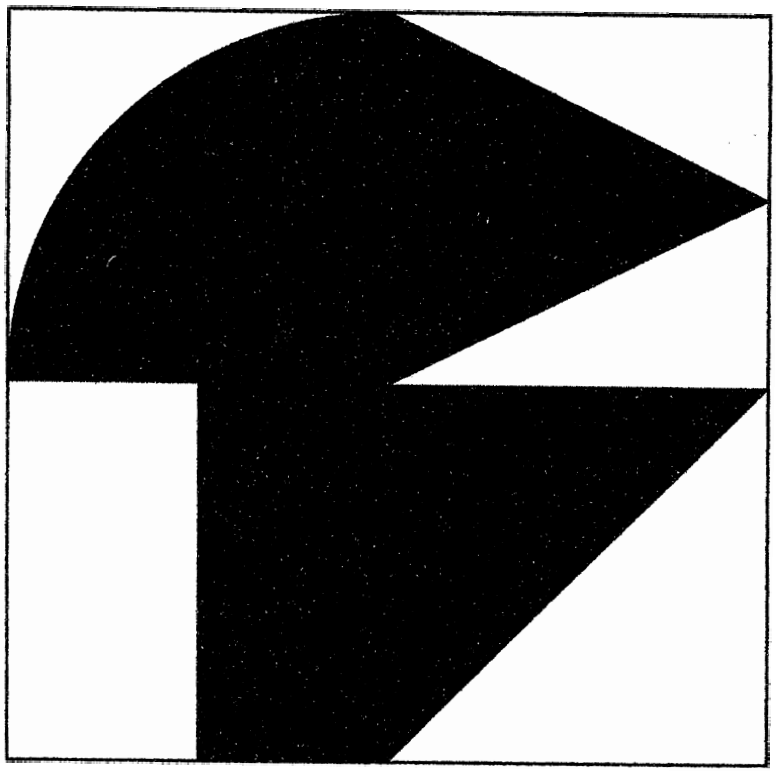

かおをかいてできあがり

ペリカンパズル／模様

【第Ⅱ－１－図形②】

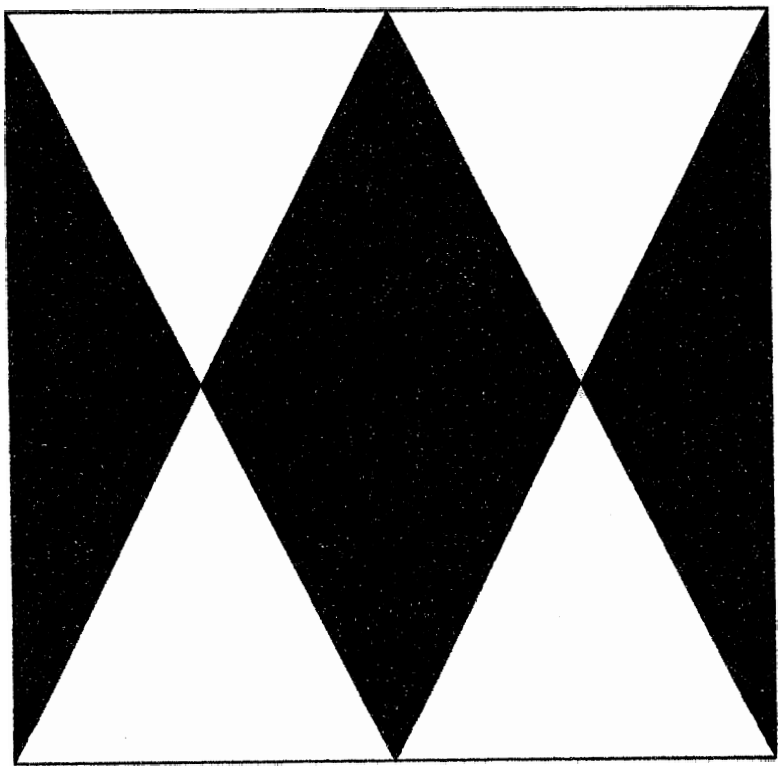

左上の絵をつくるには、下のどの絵を　つかうと　【第Ⅱ－１－知力】
よいでしょうか。４つ選んで　○を　つけてください。

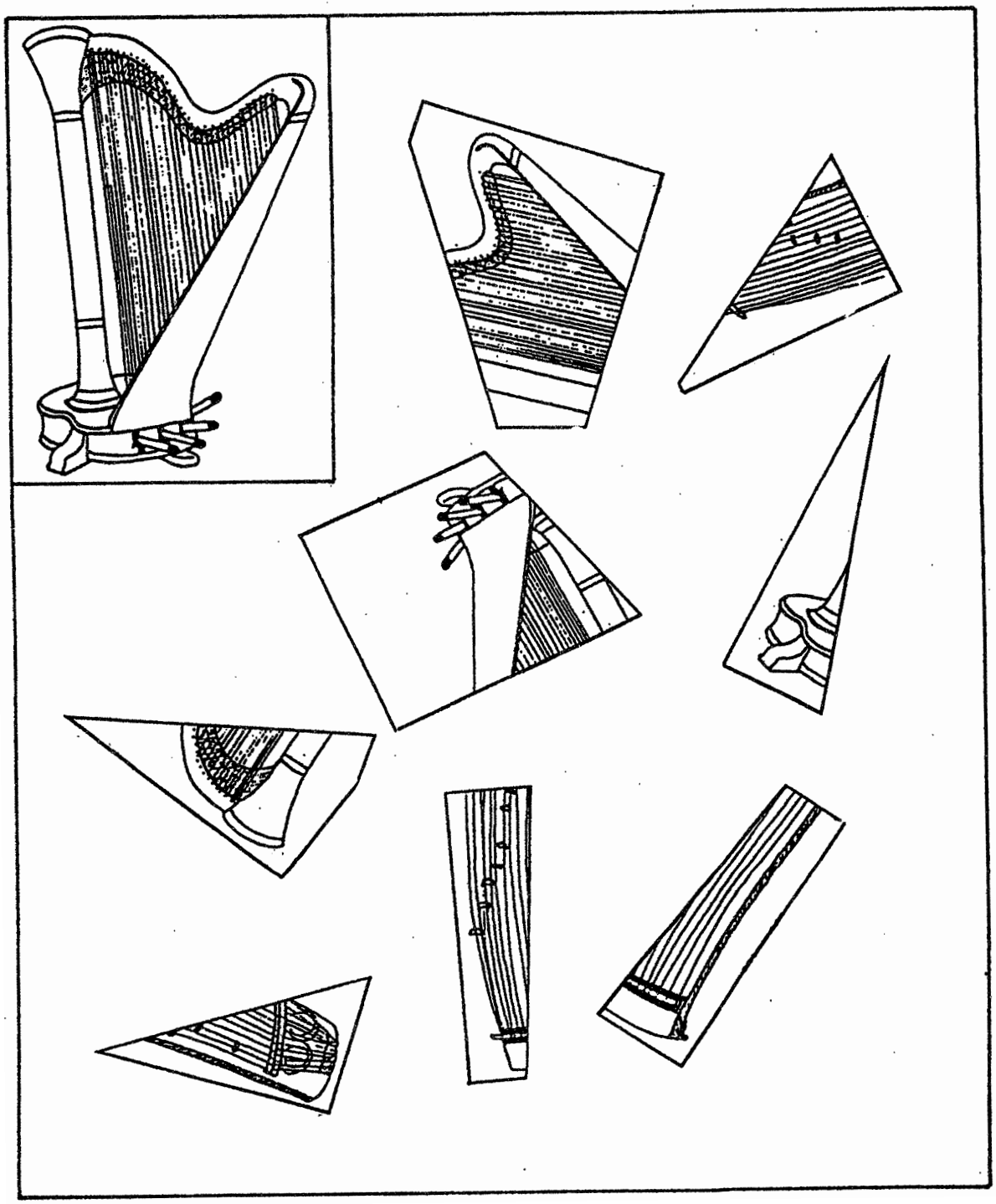