第Ⅰグレード
（1）
プリント教材

〈指先〉〈図形〉〈空間〉〈思考力〉〈数論理〉

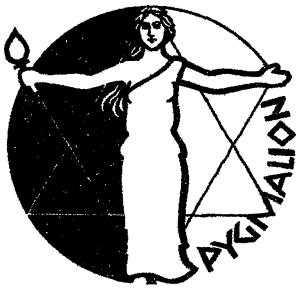

ピグマリオン学育研究所

ぬりえ／きんぎょ　　【第Ⅰ－１－指先】

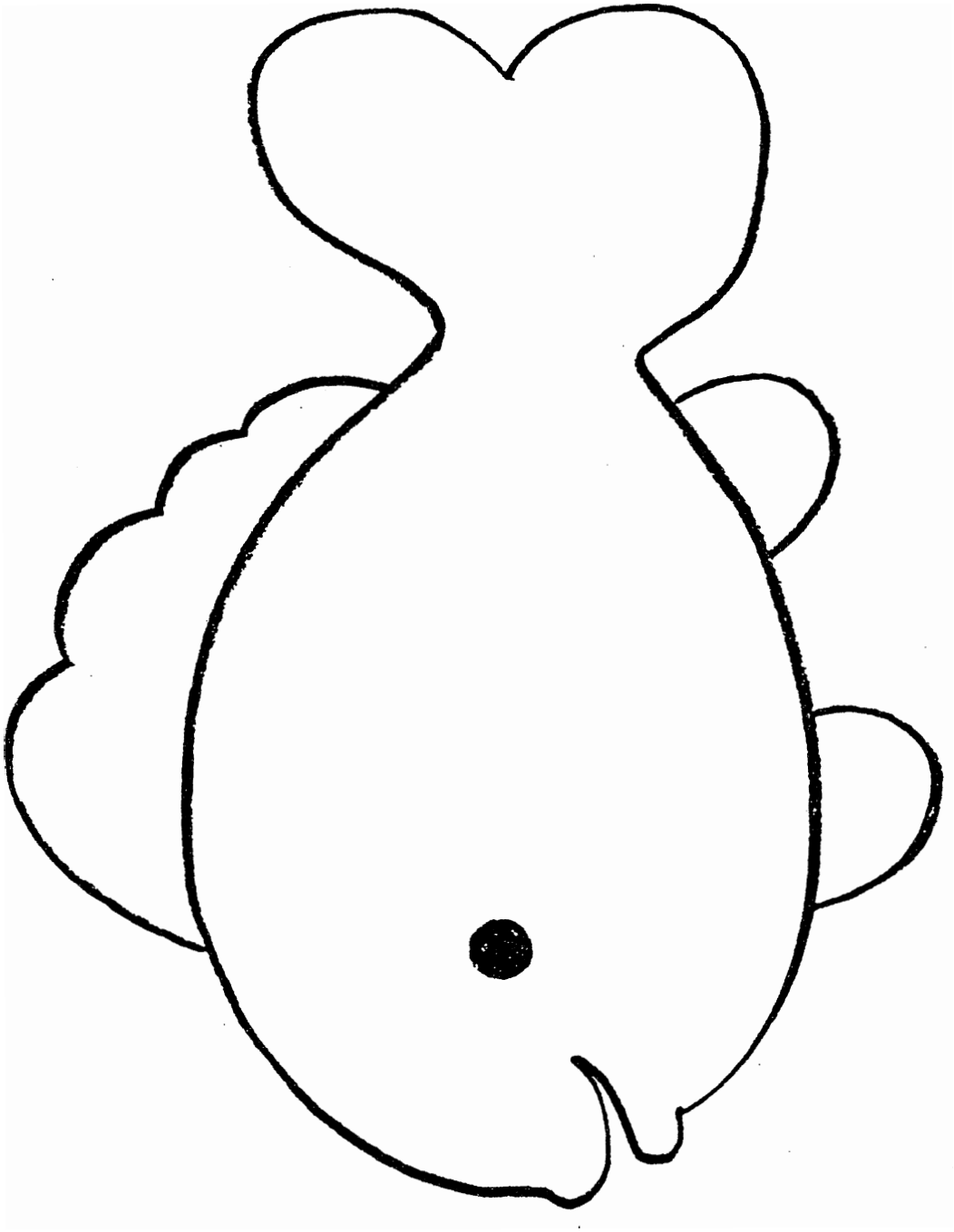

色板トントン／はな　　【第Ｉ－１－図形】

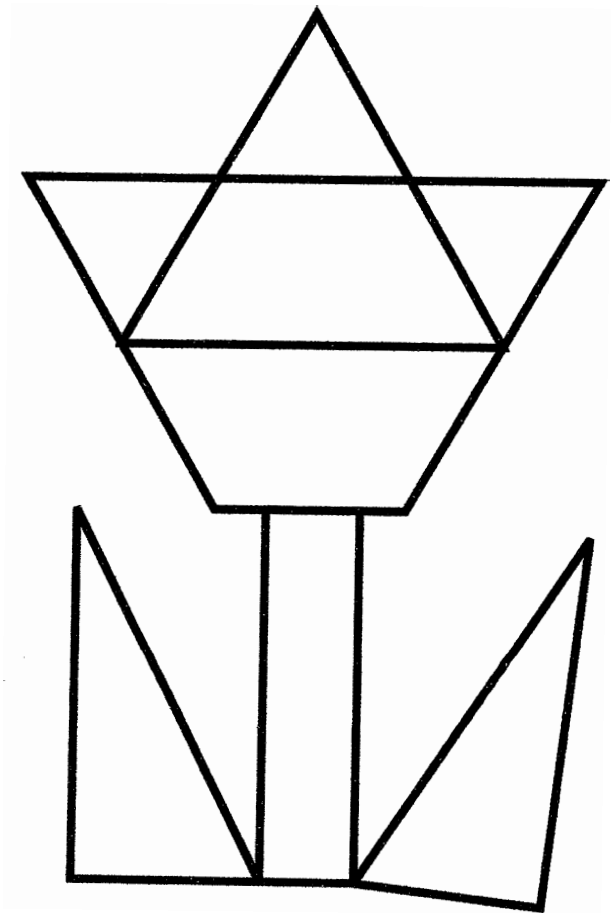

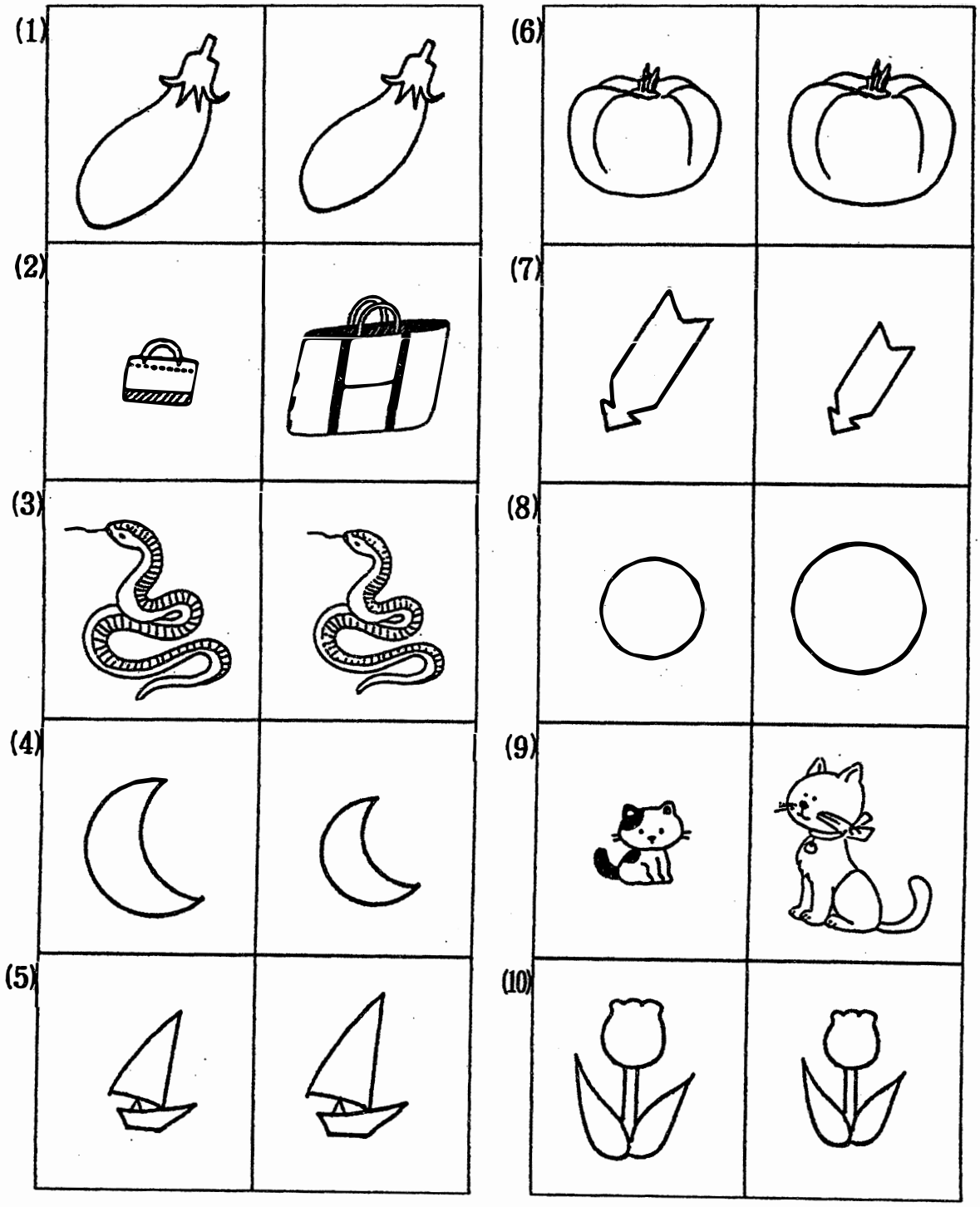

【大小判断－１】どっちが　大きいですか。　　【第Ｉ－１－知力①】

大きいほうに　○を　してください。

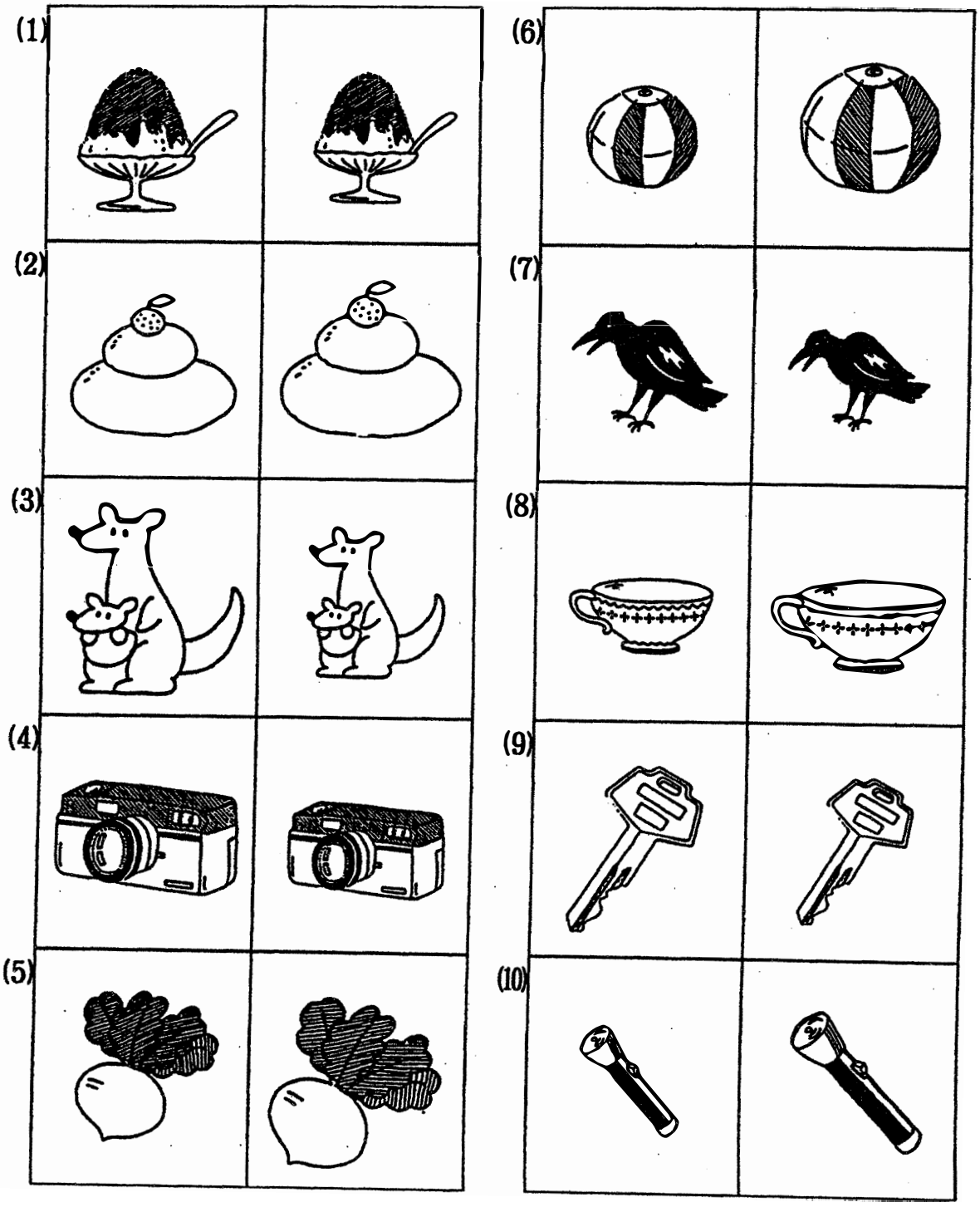

【大小判断－２】どっちが小さいですか。　　【第Ⅰ－１－知力②】

小さいほうに　○を　してください。